おおきさくらべ
ながさくらべ（どちらが ながい）4

ねん　　くみ　なまえ

どちらが ながいでしょうか。

1

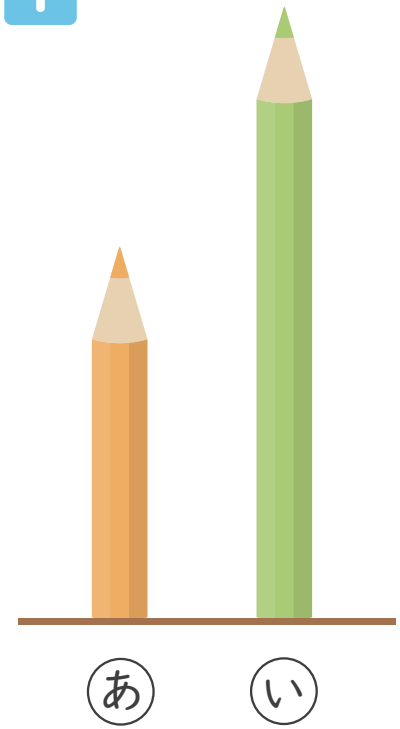

こたえ

2

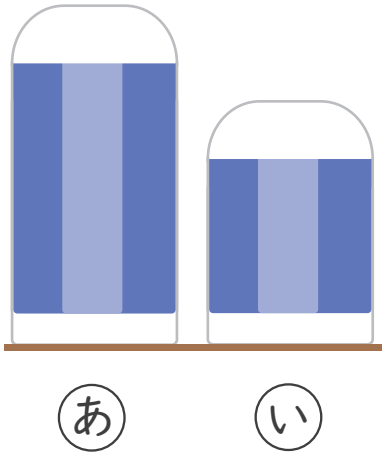

こたえ

3

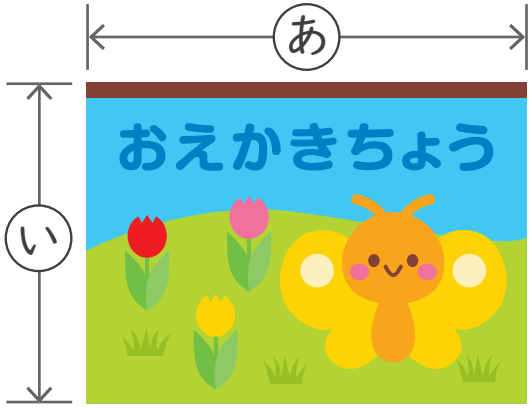

こたえ

4

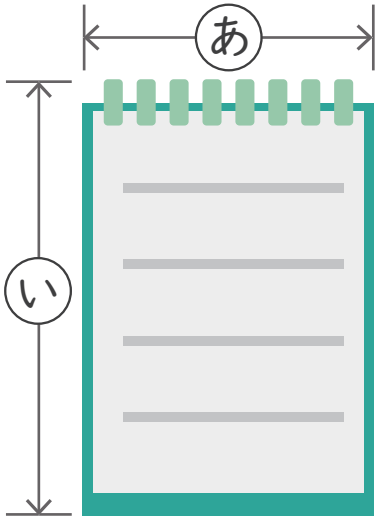

こたえ